Животные Республики Адыгея

1.

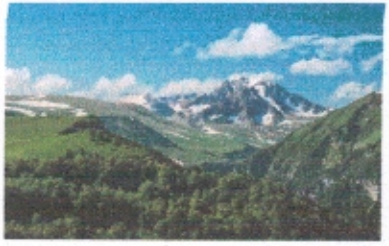

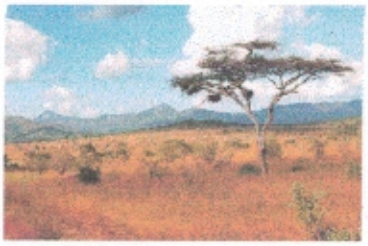

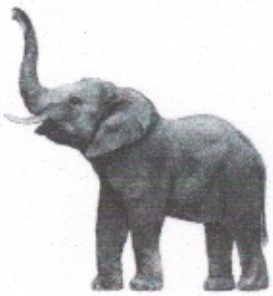

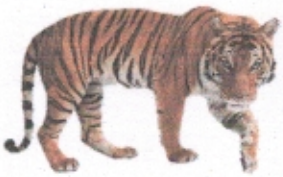

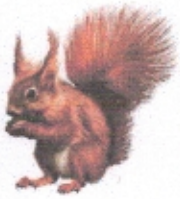

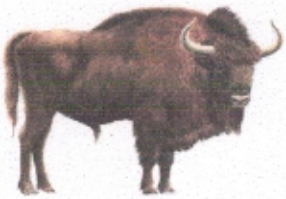

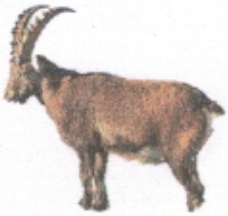

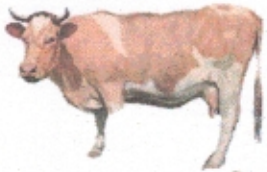

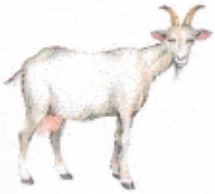

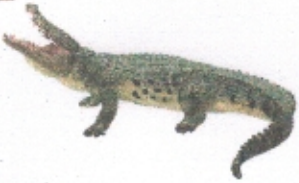

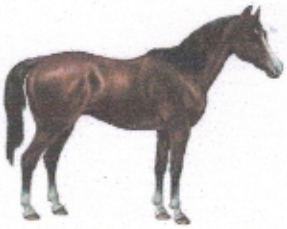

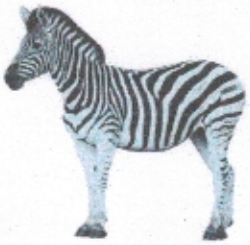

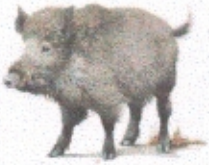

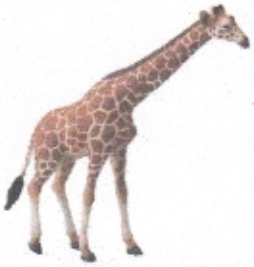

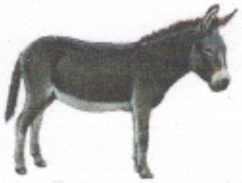

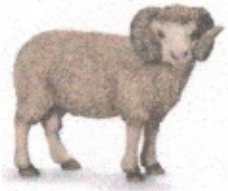

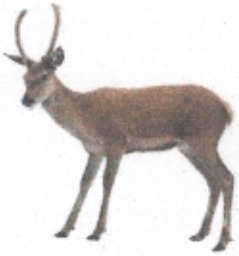

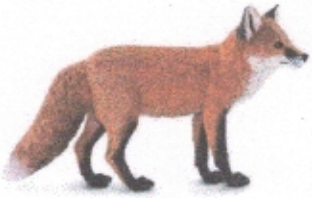

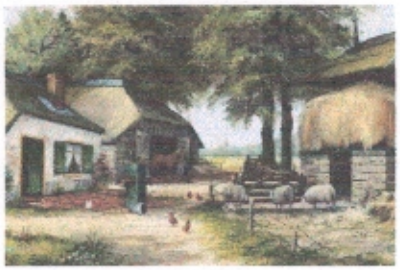

Где живут эти животные? Проведи линию от животного к месту его обитания.

2.

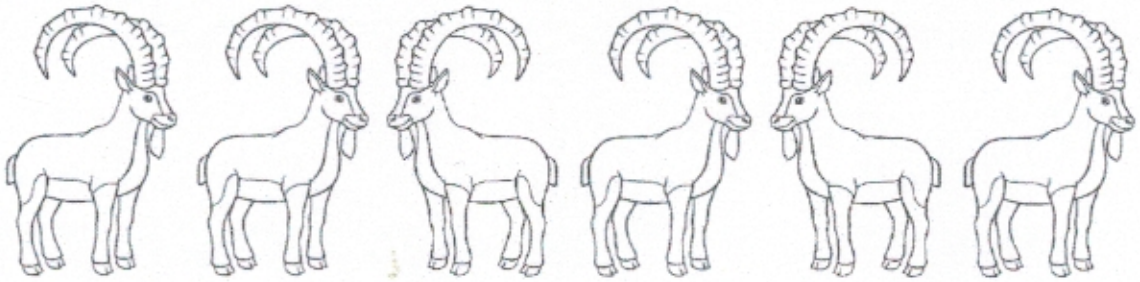

Раскрась тех туров которые смотрят влево.

3.

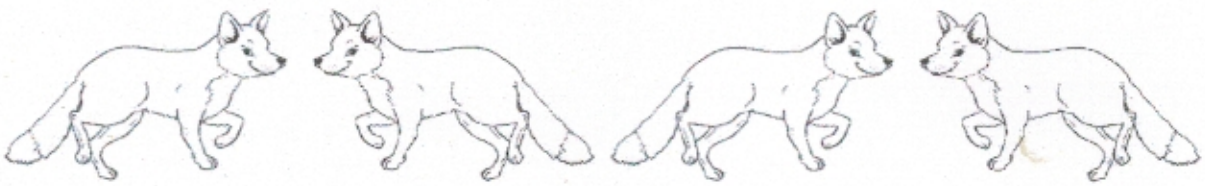

Раскрась тех лисиц, которые идут вправо.

4.

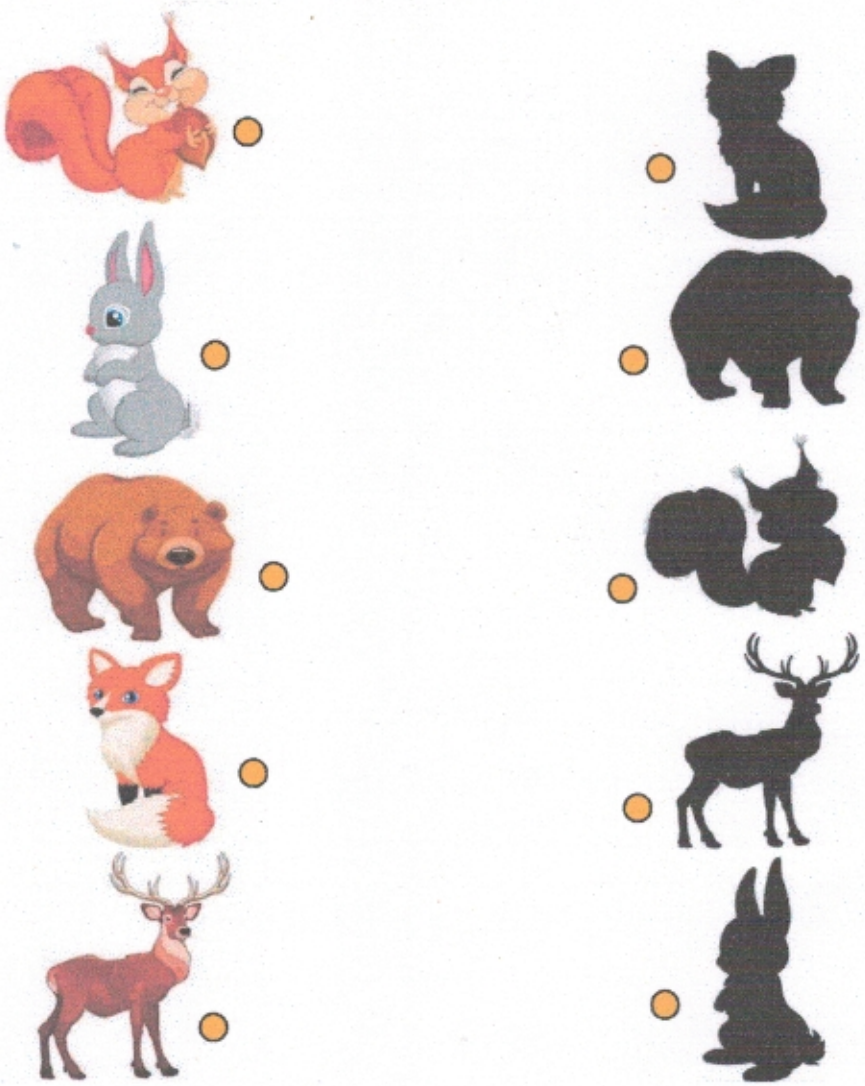

Чья это тень? Соедини животное и его тень линией.

5.

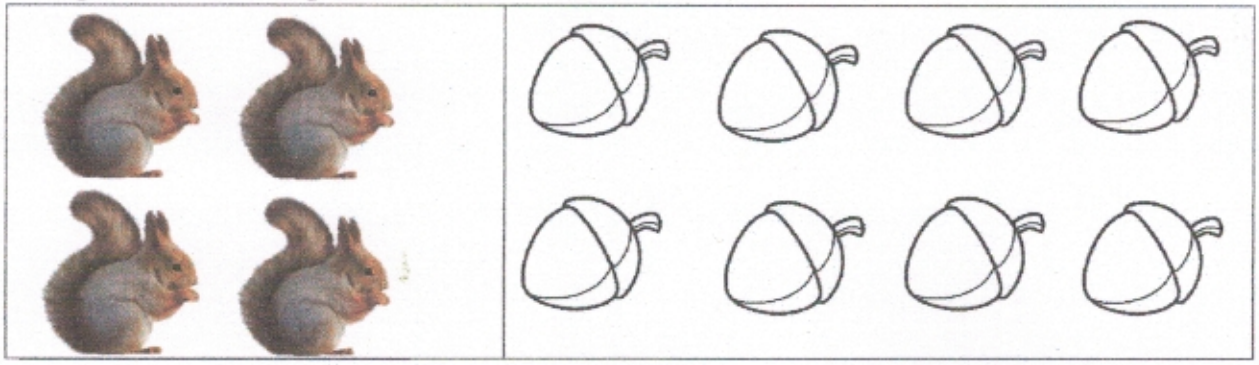

Раскрась столько орешков сколько белок.

6.

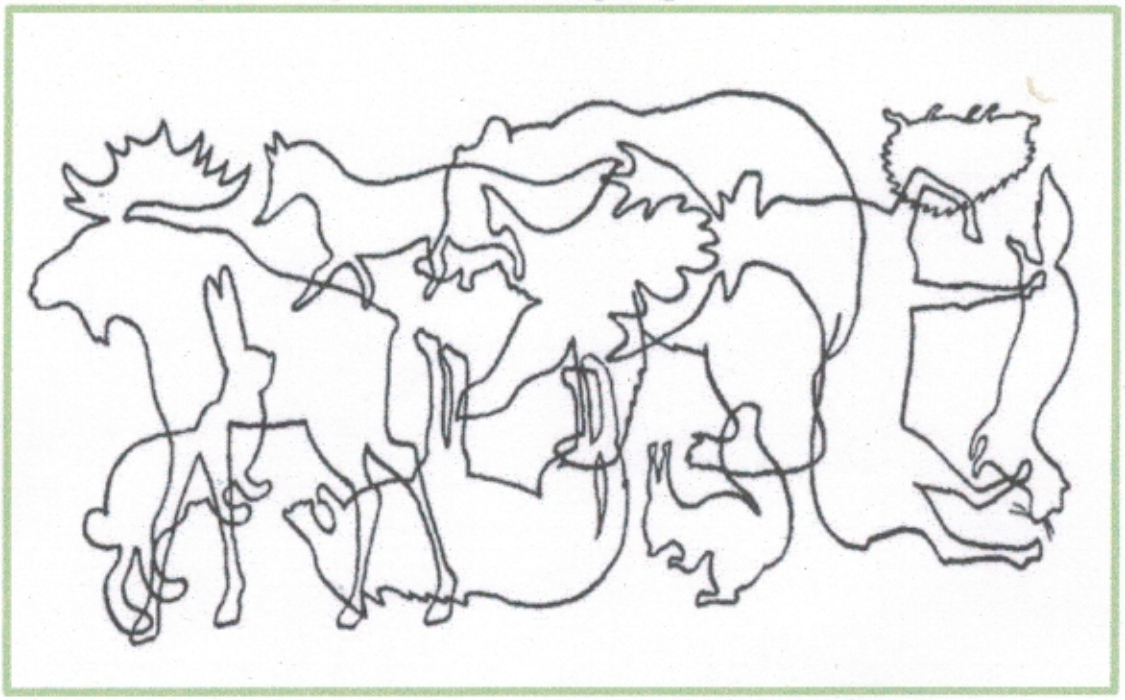

Найди на картинке трёх животных и раскрась.

7.

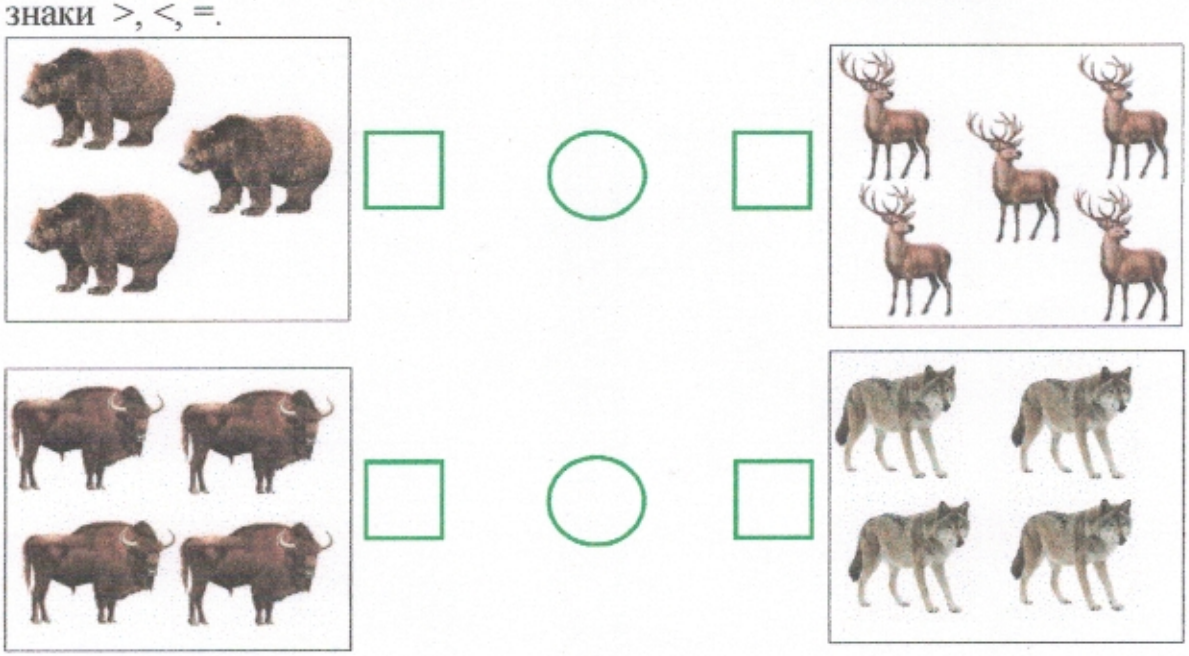

Сосчитай количество животных. Напиши число. Сравни количество и поставь знаки >, <, =.

8.

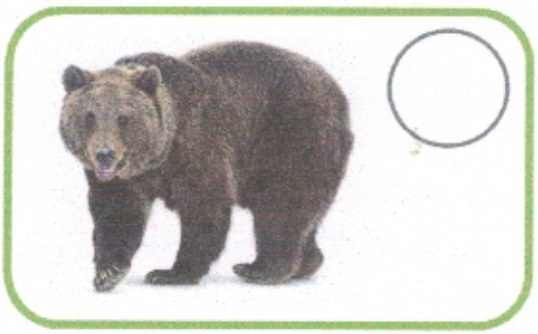

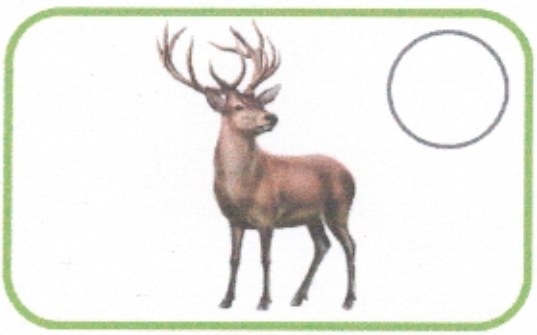

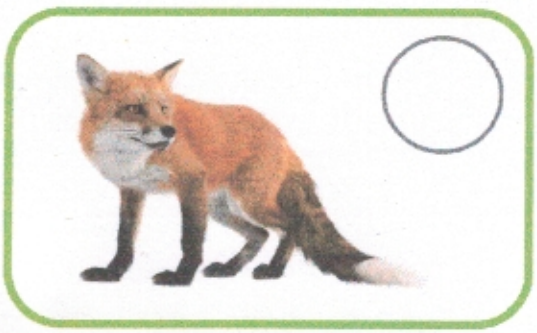

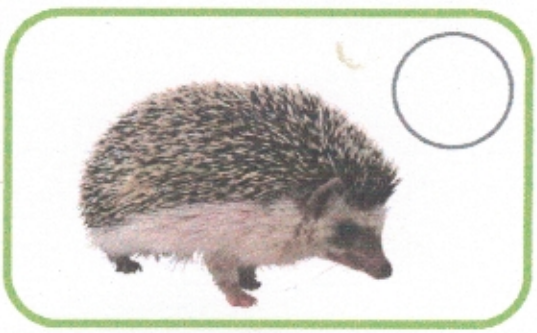

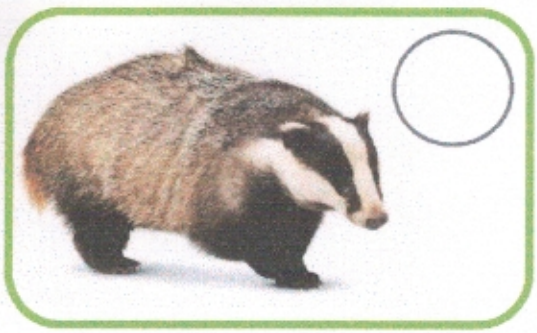

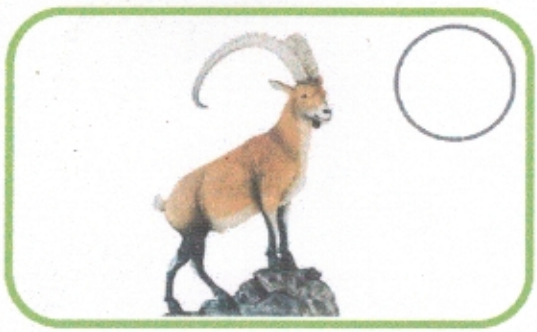

Кто из этих животных зимой впадает в спячку, а кто нет? Возле тех животных, которые спят всю зиму нарисуй в кружочке ☹, а возле тех, кто не впадает в спячку - ☺.

9.

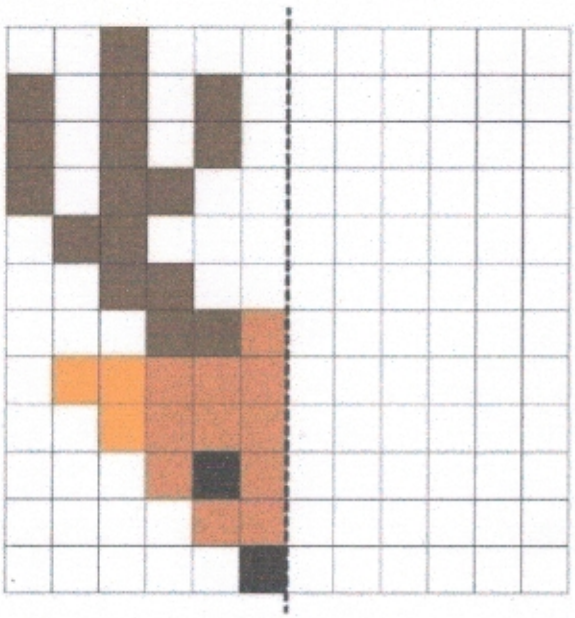

Закрась справа клеточки зеркально изображению слева. Кто у тебя получился?